CE1

7

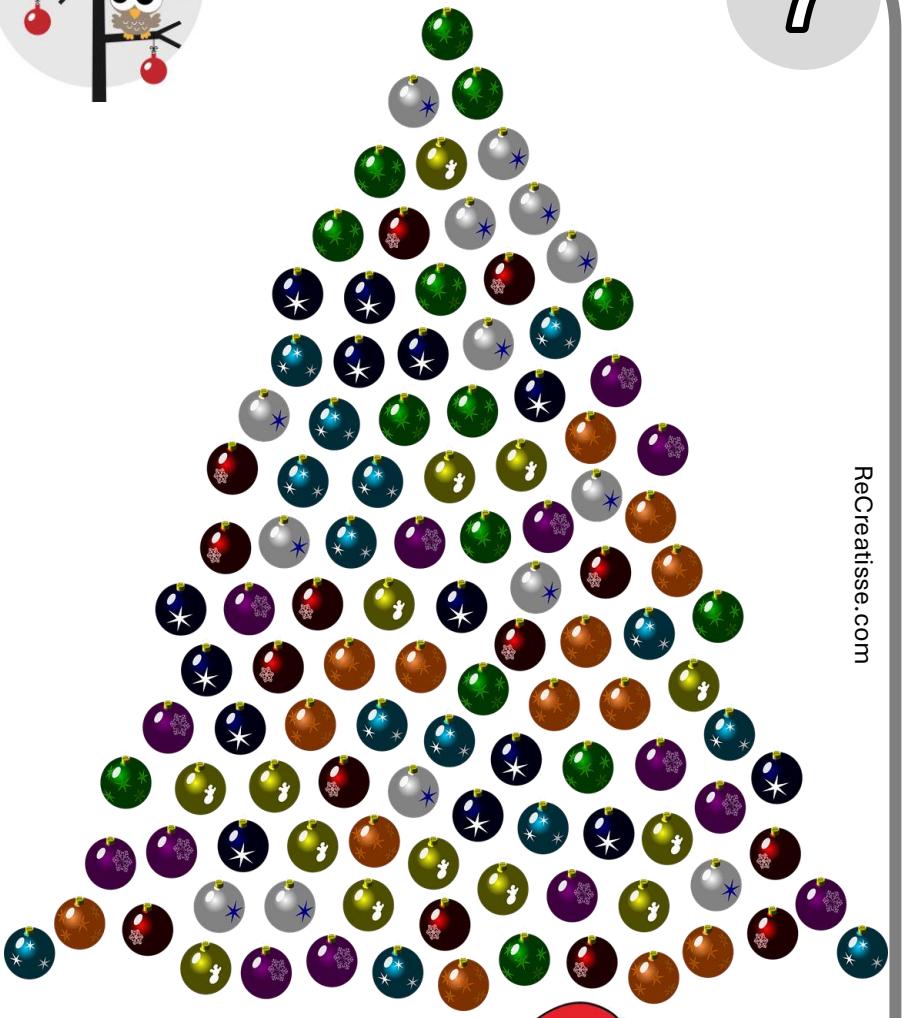

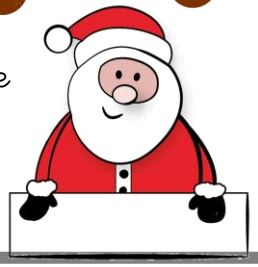

Quel est le nombre de boules ?

ReCreatisse.com

CE1

8

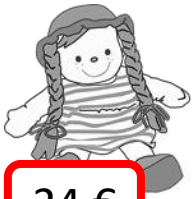

24 €

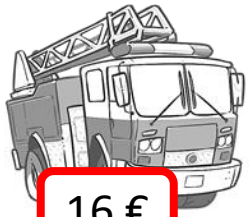

16 €

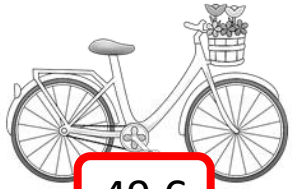

49 €

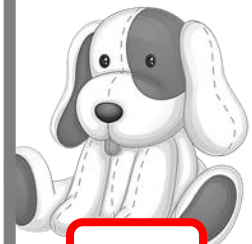

21 €

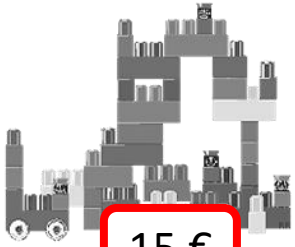

15 €

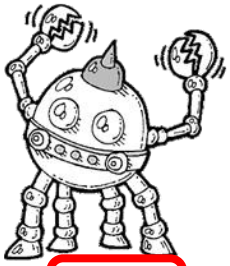

35 €

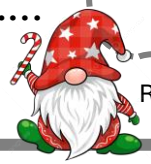

Entoure en rouge le jouet le plus cher .
Entoure en bleu le jouet le moins cher.

Tu veux acheter le vélo et la peluche.
Quelle somme dois-tu donner ?

.....

ReCreatisse.com